La Pâtisserie Flo-fractions!

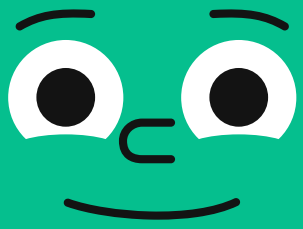

Pour t'aider à mieux comprendre les fractions et à repérer celles qui sont équivalentes, voici une sympathique activité.

Bienvenue à la Pâtisserie Flo-fractions! Nos gâteaux ne sont pas tous séparés de la même façon, mais on veut s'assurer de remettre des portions équivalentes à nos clients.

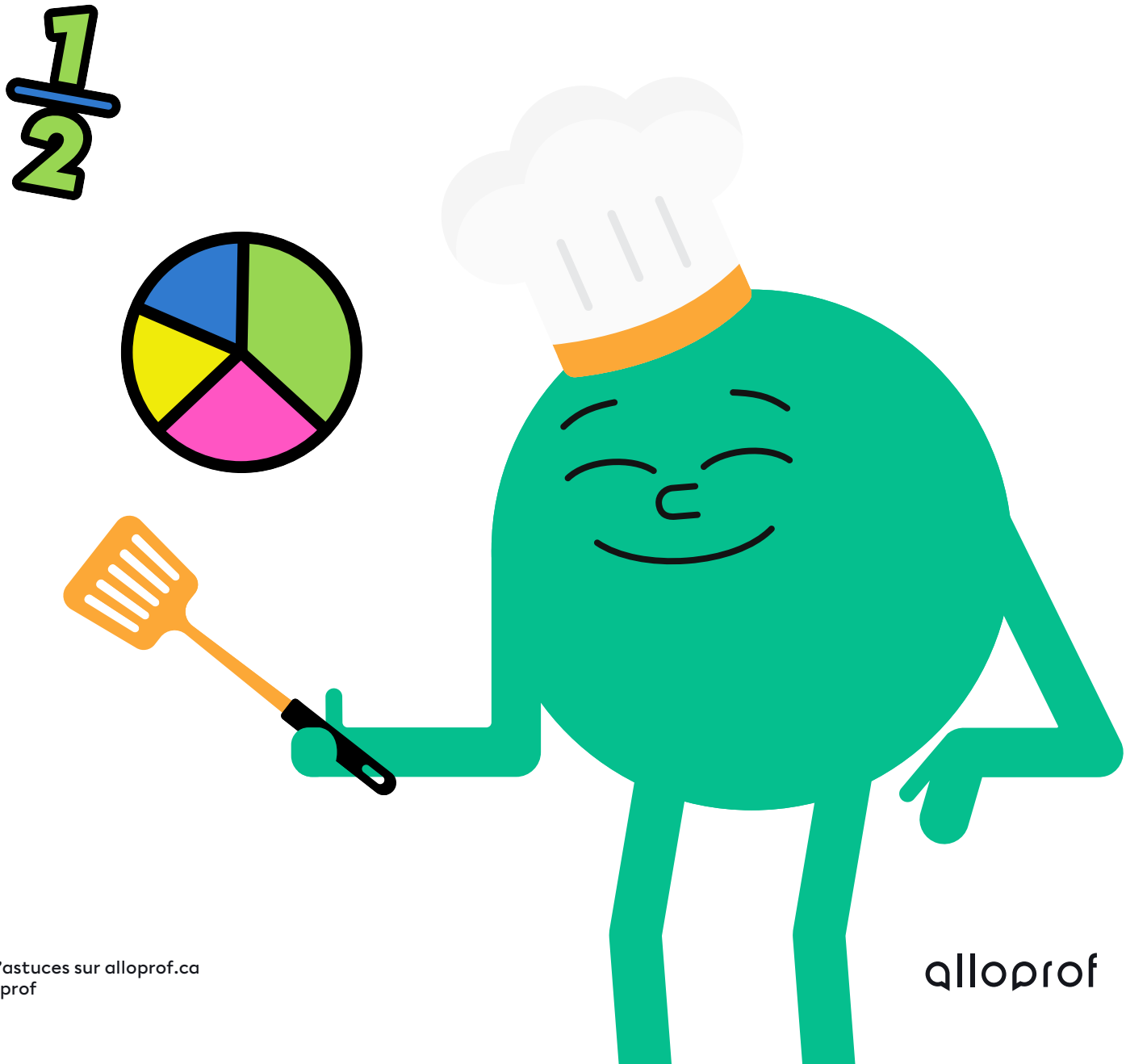

On a besoin de ton aide pour repérer et visualiser les fractions équivalentes!

Plus d'astuces sur alloprof.ca
© Alloprof

alloprof

La Pâtisserie Flo-fractions!

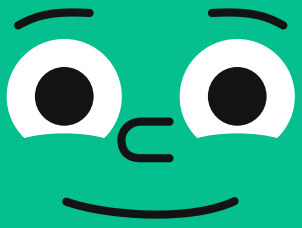

Première partie

Marche à suivre :

1. Écris les fractions en dessous de chaque dessin de gâteau.

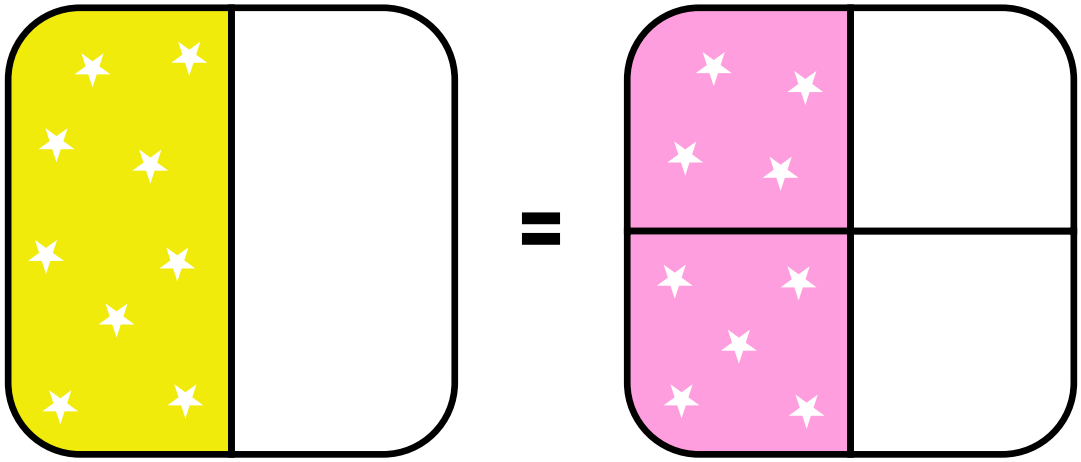

Exemple : $\frac{1}{2}$

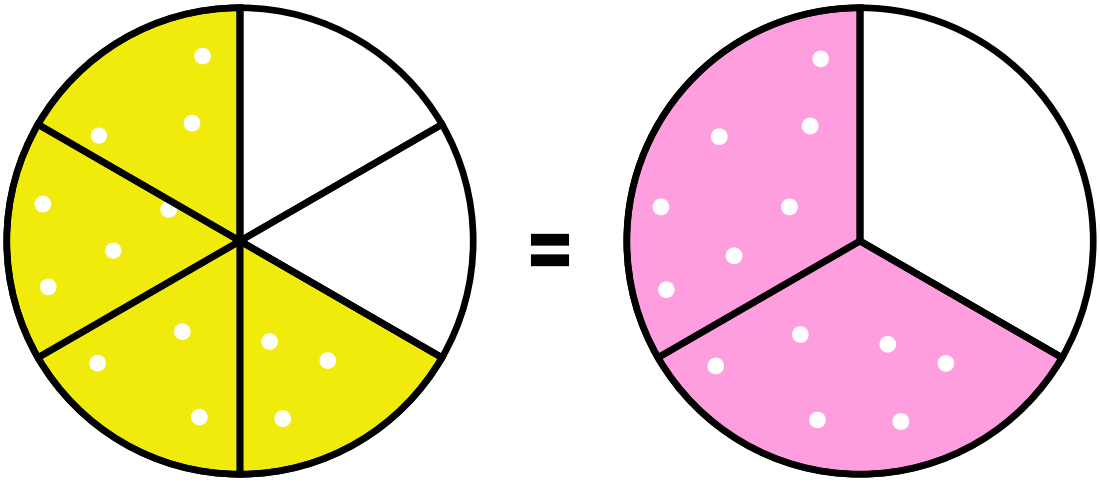

Plus d'astuces sur alloprof.ca
© Alloprof

La Pâtisserie Flo-fractions!

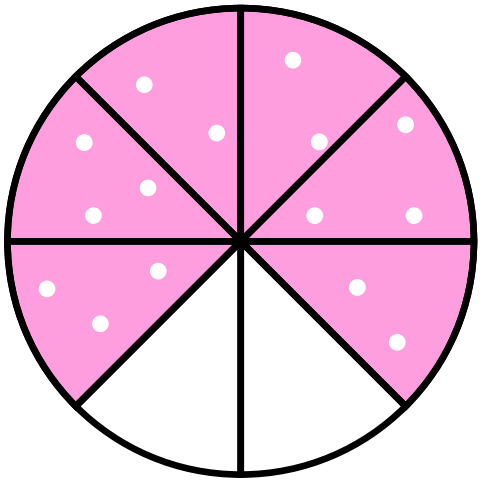

=

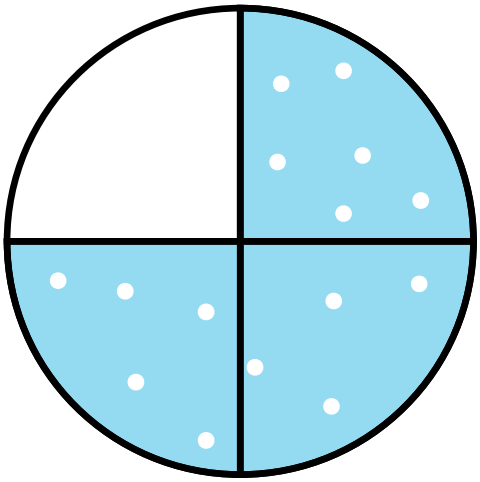

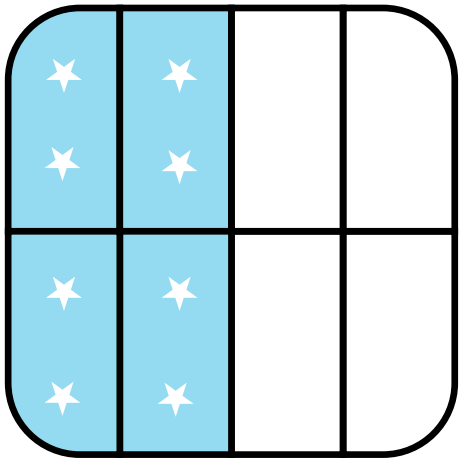

=

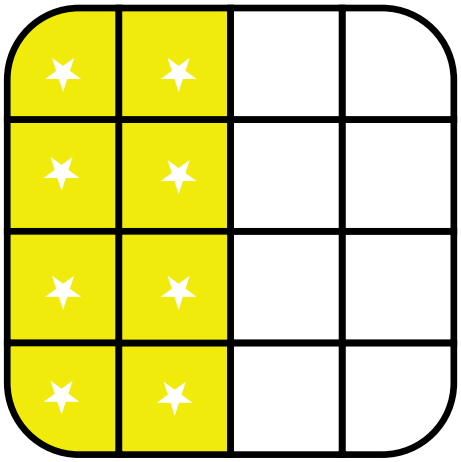

Plus d'astuces sur alloprof.ca
© Alloprof

La Pâtisserie Flo-fractions!

Deuxième partie

Marche à suivre :

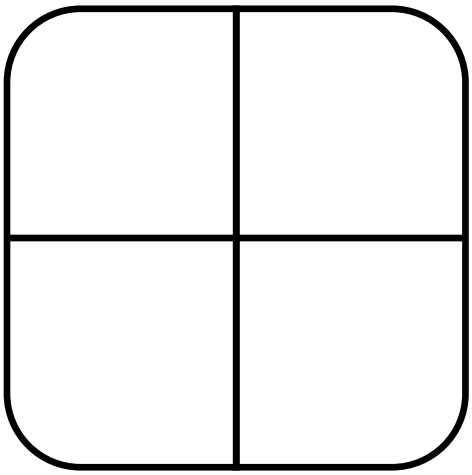

Colorie ou décore les parts de gâteau selon la fraction inscrite en dessous de chacun d'eux.

$\frac{2}{4}$

=

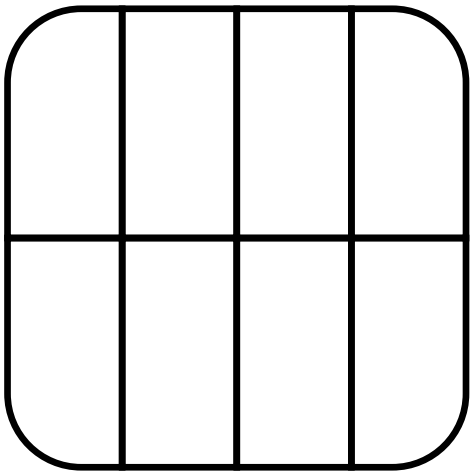

$\frac{4}{8}$

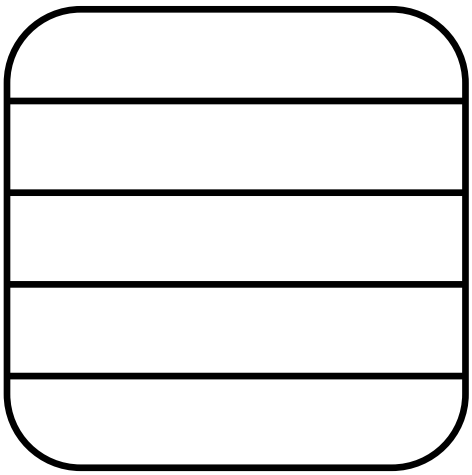

$\frac{4}{5}$

=

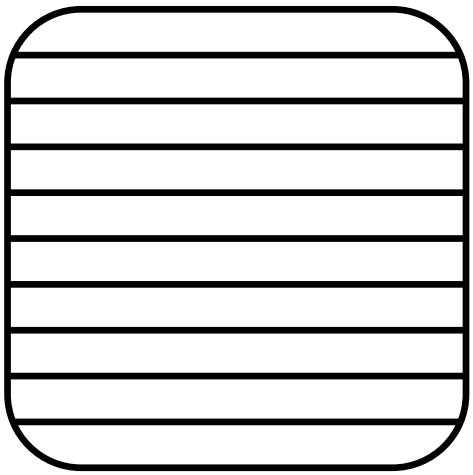

$\frac{8}{10}$

Plus d'astuces sur alloprof.ca
© Alloprof

La Pâtisserie Flo-fractions!

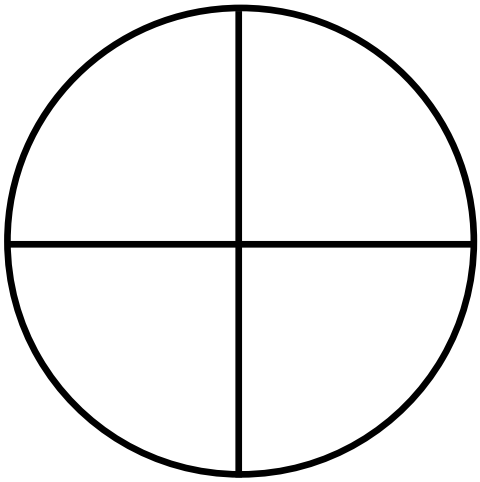

$\frac{1}{4}$

=

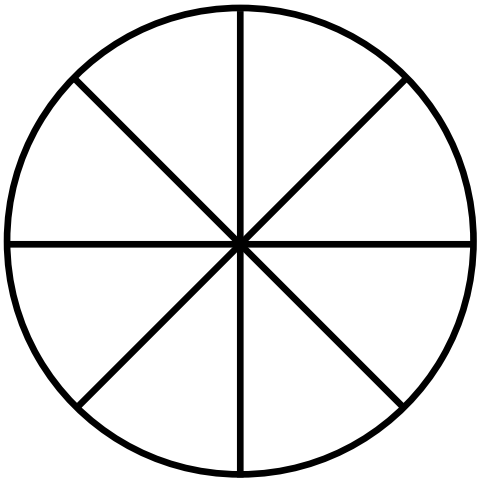

$\frac{2}{8}$

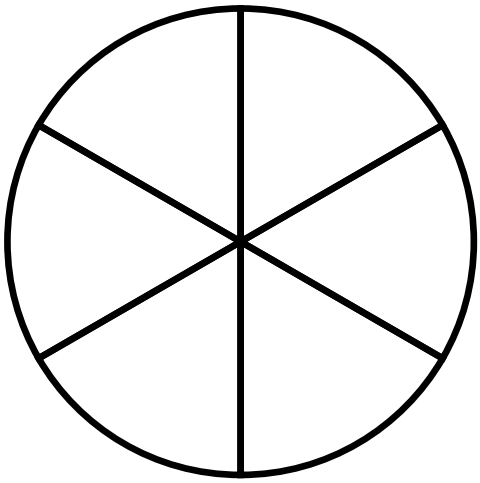

$\frac{4}{6}$

=

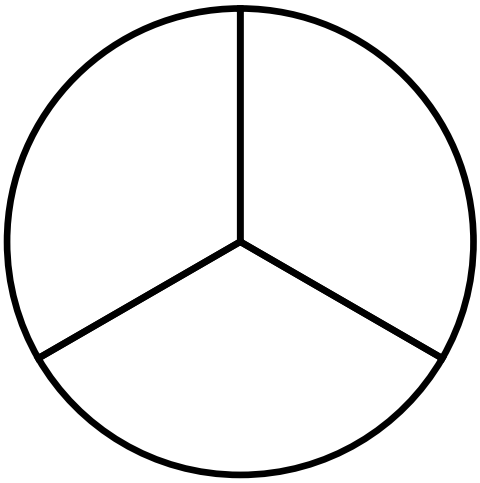

$\frac{2}{3}$

Plus d'astuces sur alloprof.ca
© Alloprof

La Pâtisserie Flo-fractions!

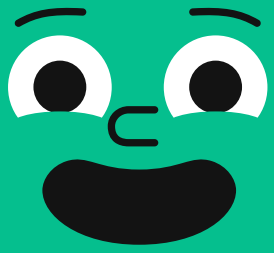

Troisième partie

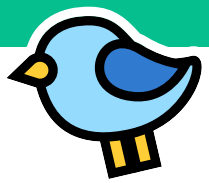

Marche à suivre :

1. En te fiant au gâteau et à la fraction de gauche, colorie les parts de gâteau équivalentes à droite. Tu peux les décorer à ton gout.
2. Inscris la fraction équivalente en dessous du gâteau de droite.

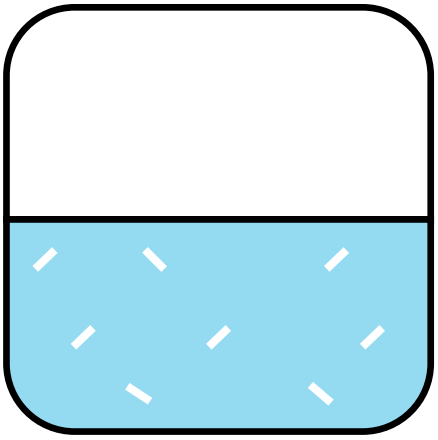

$\frac{1}{2}$

=

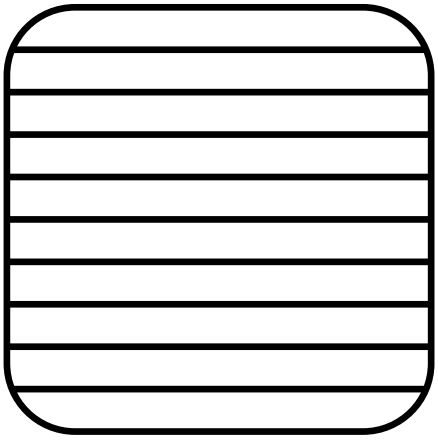

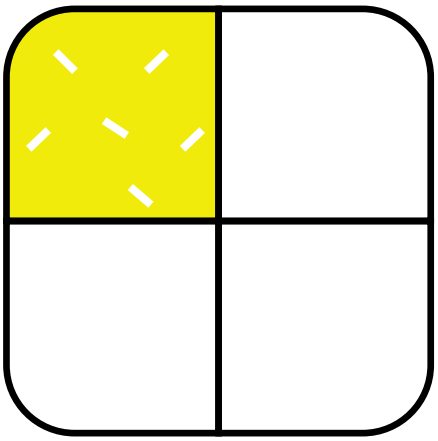

$\frac{1}{4}$

=

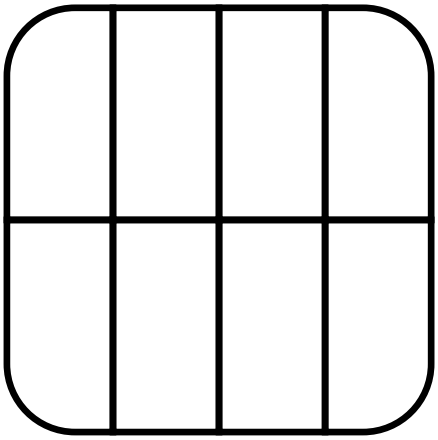

Plus d'astuces sur alloprof.ca
© Alloprof

alloprof

La Pâtisserie Flo-fractions!

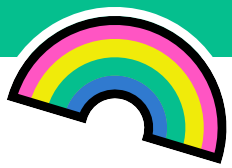

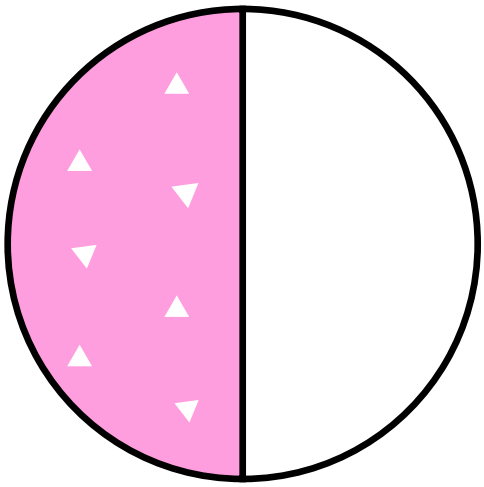

=

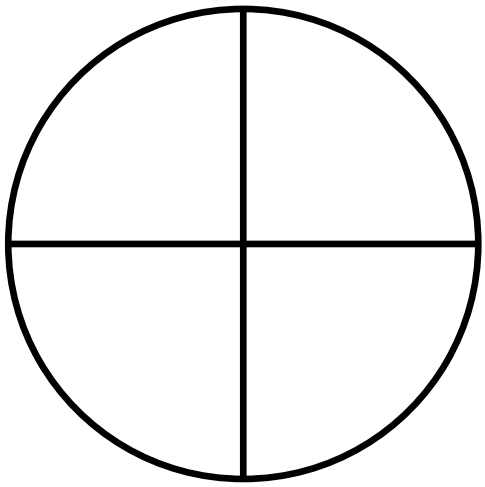

$\frac{1}{2}$

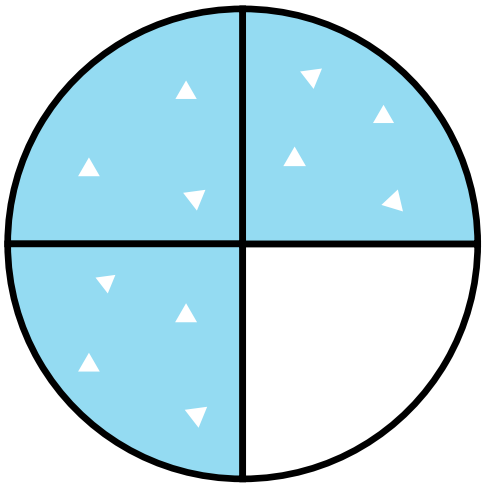

=

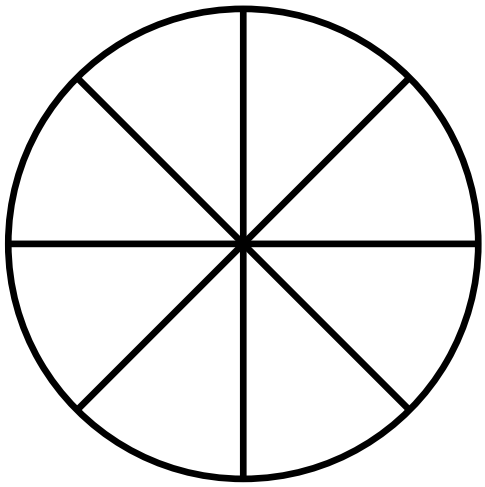

$\frac{3}{4}$

Plus d'astuces sur alloprof.ca
© Alloprof

La Pâtisserie Flo-fractions!

Quatrième partie

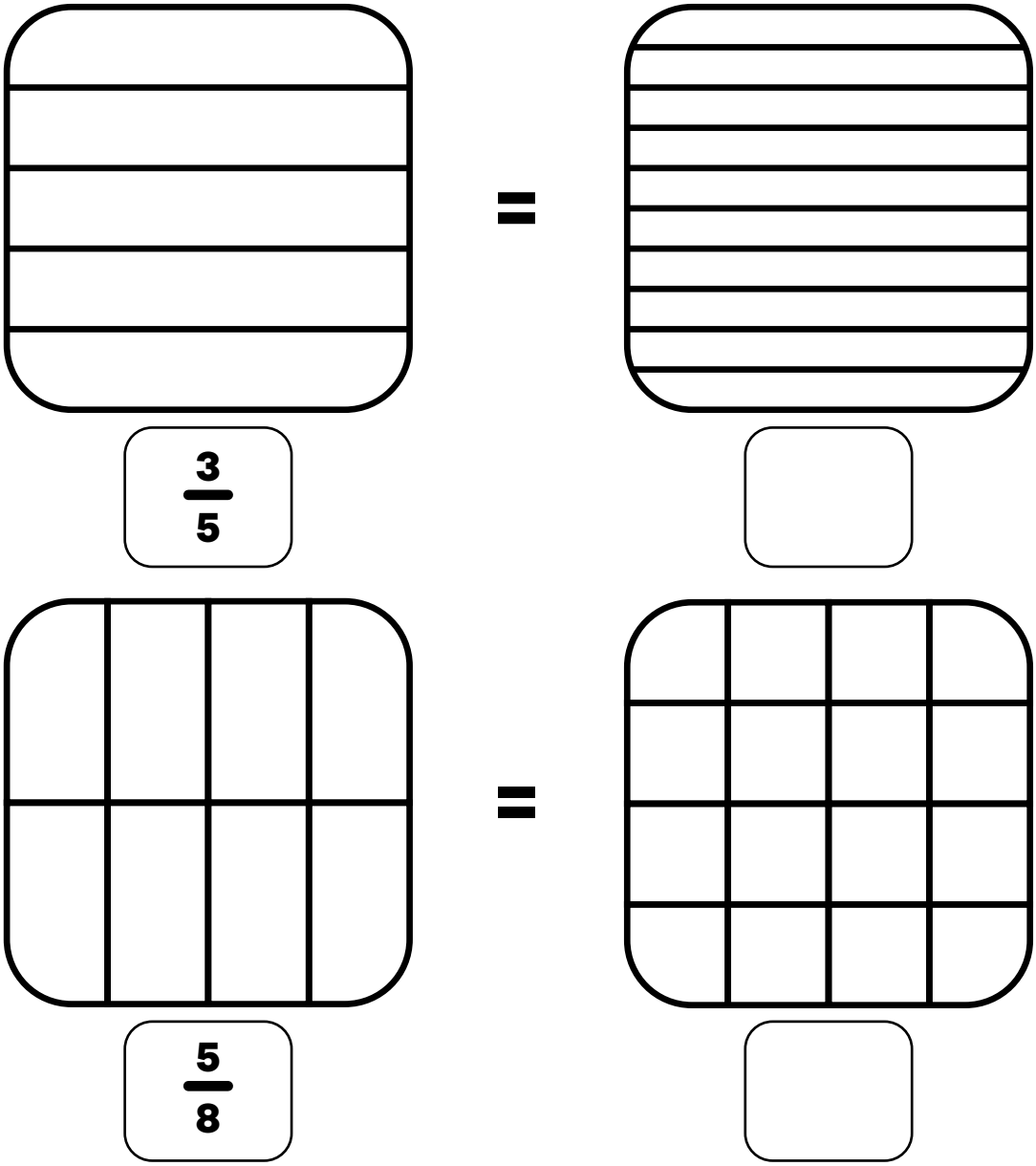

Marche à suivre :

1. Colorie les parts de gâteau à gauche selon la fraction indiquée en dessous.
2. Colorie la fraction équivalente à droite. Assure-toi de sélectionner la même quantité de gâteau que tu as coloriée à gauche.
3. Inscris la fraction équivalente en dessous du gâteau à droite.

Plus d'astuces sur alloprof.ca
© Alloprof

La Pâtisserie Flo-fractions!

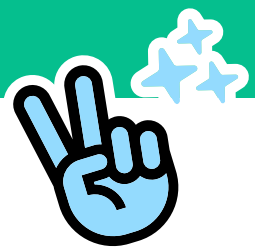

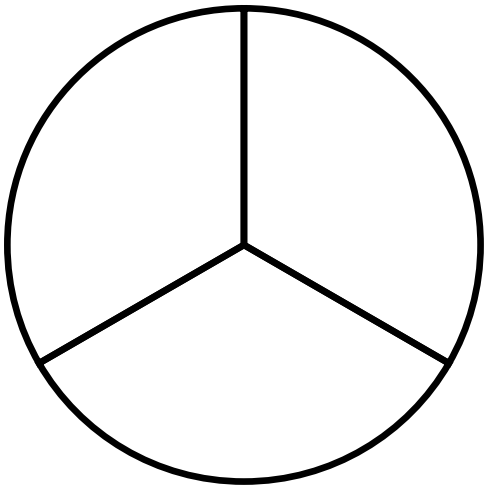

=

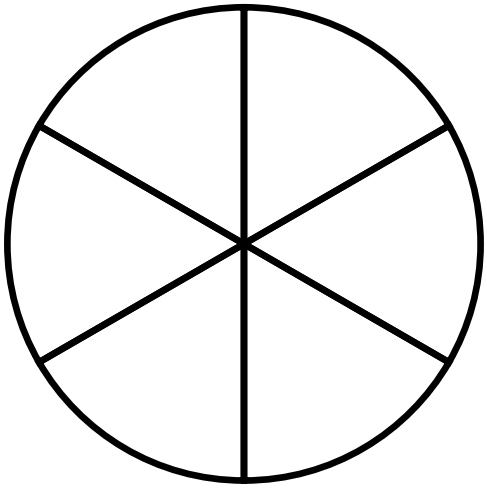

$\frac{2}{3}$

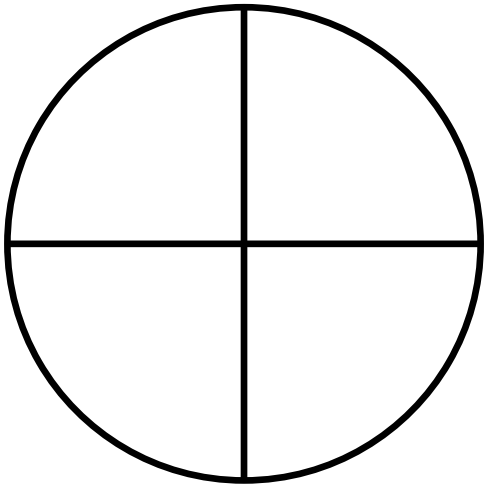

=

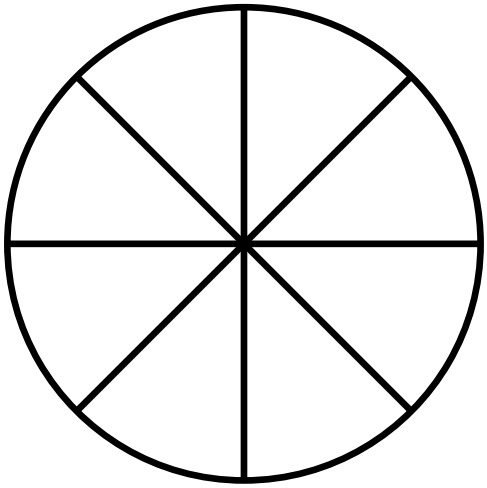

$\frac{3}{4}$

Plus d'astuces sur alloprof.ca
© Alloprof

alloprof